Nombre: _____ Fecha: _____

Ejercicios de Conjuntos

Noción de Conjuntos: Circula el número de elementos en cada conjunto.

1.

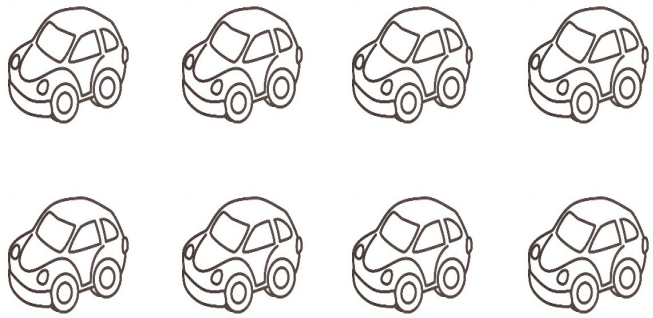

4 6 8

2.

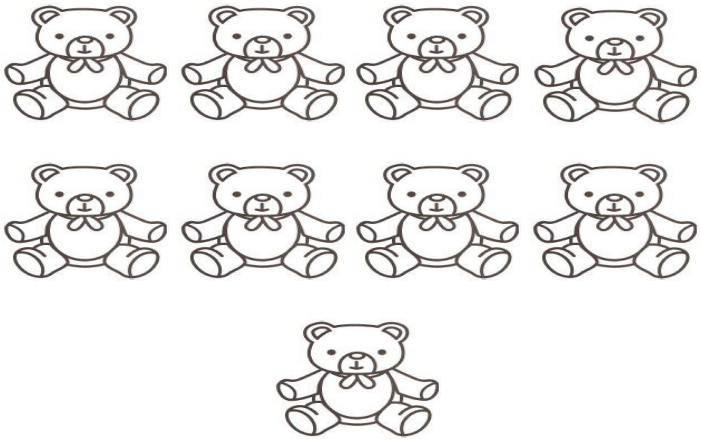

4 9 8

3.

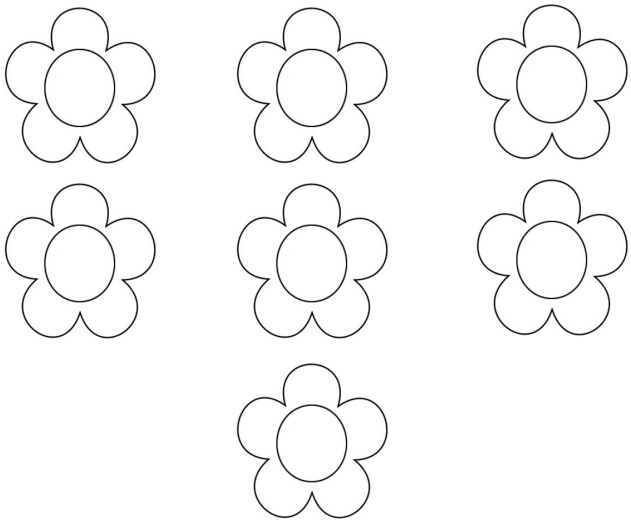

6 7 9

4.

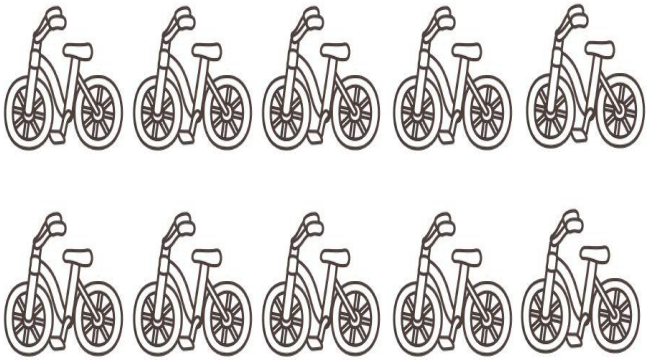

9 7 10